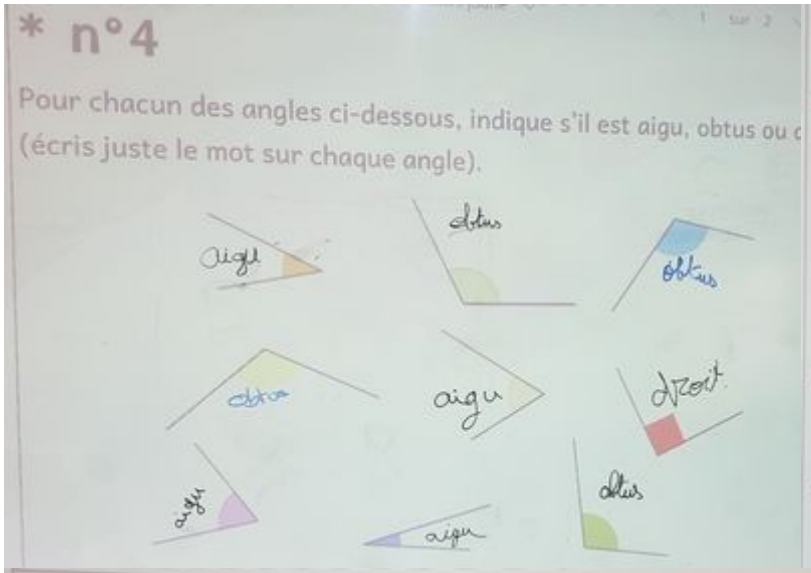

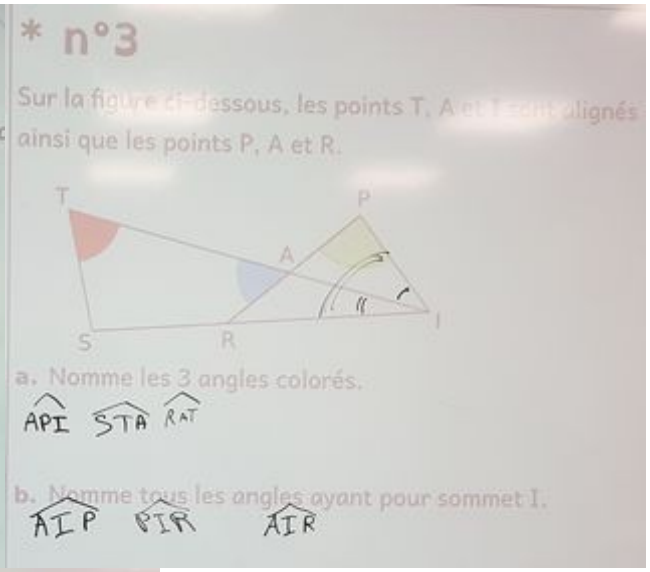

* n°4
Pour chacun des angles ci-dessous, indique s'il est aigu, obtus ou
(écris juste le mot sur chaque angle).
aigu
obtus
obtus
obtus
aigu
droit
aigu
aigu
obtus

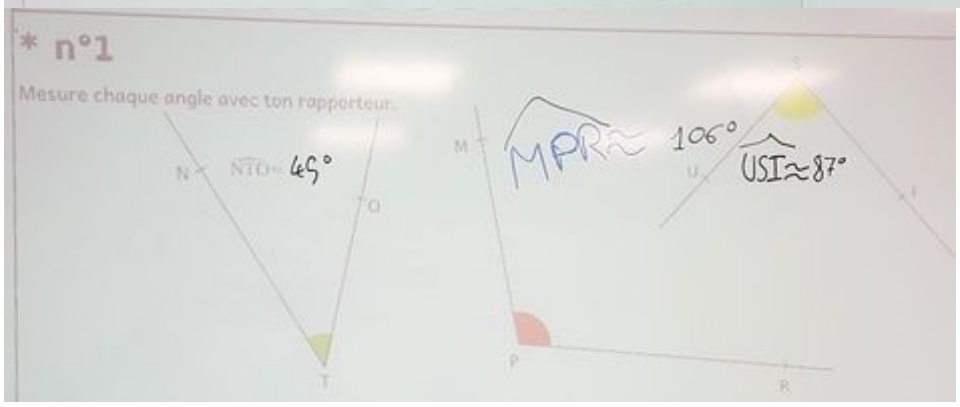

* n°3
Sur la figure ci-dessous, les points T, A et I sont alignés
ainsi que les points P, A et R.
T
P
A
S
R
I
a. Nomme les 3 angles colorés.
API STA RAT
b. Nomme tous les angles ayant pour sommet I.
AIP PIR AIR

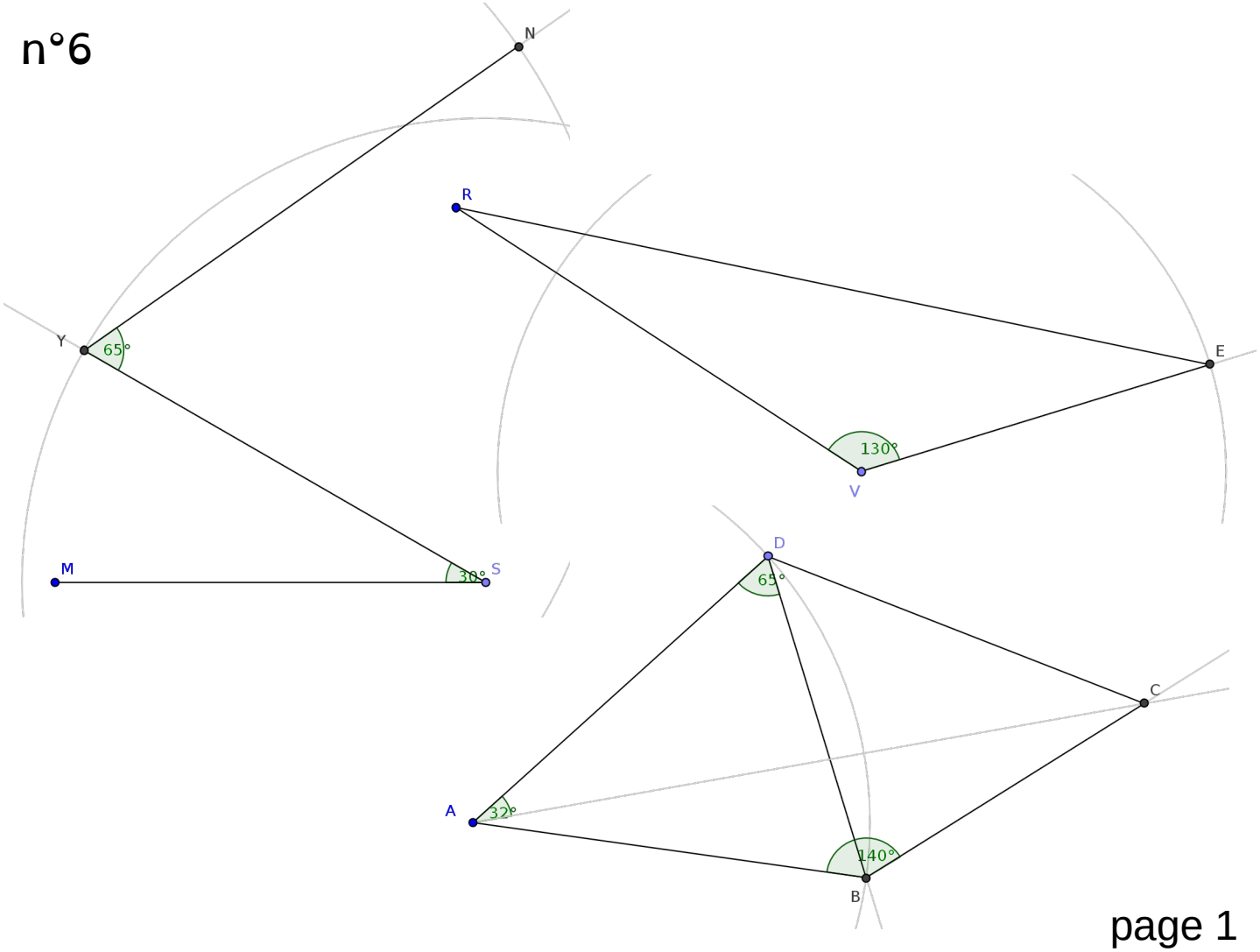

* n°1
Mesure chaque angle avec ton rapporteur.
N
NTO = 45°
O
T
M
MPR ≈ 106°
U
USI ≈ 87°
P
R

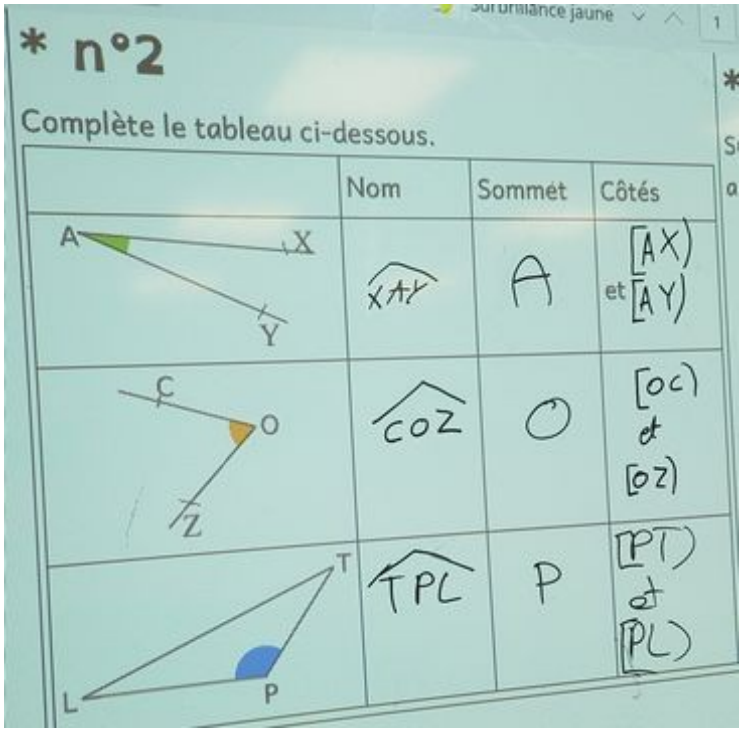

n°6

N
Y
65°
M
S
30°
R
E
130°
V
D
65°
C
A
32°
140°
B

* n°2

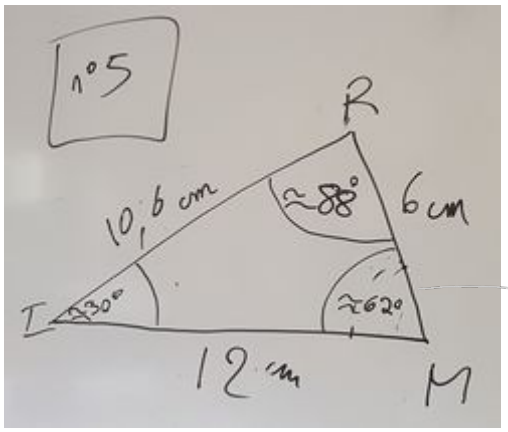

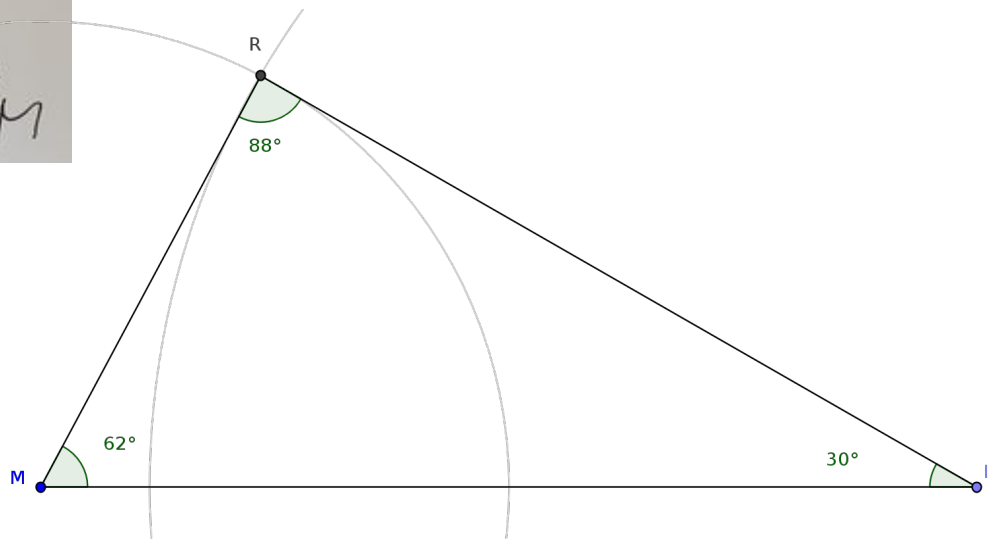

Complète le tableau ci-dessous.

	Nom	Sommet	Côtés
A, X, Y	$\widehat{XAY}$	A	[AX) et [AY)
C, O, Z	$\widehat{COZ}$	O	[OC) et [OZ)
T, L, P	$\widehat{TPL}$	P	[PT) et [PL)